La Macchia Mediterranea

1	Osserva la cartina. Indica le aree geografiche della Macchia Mediterranea	
	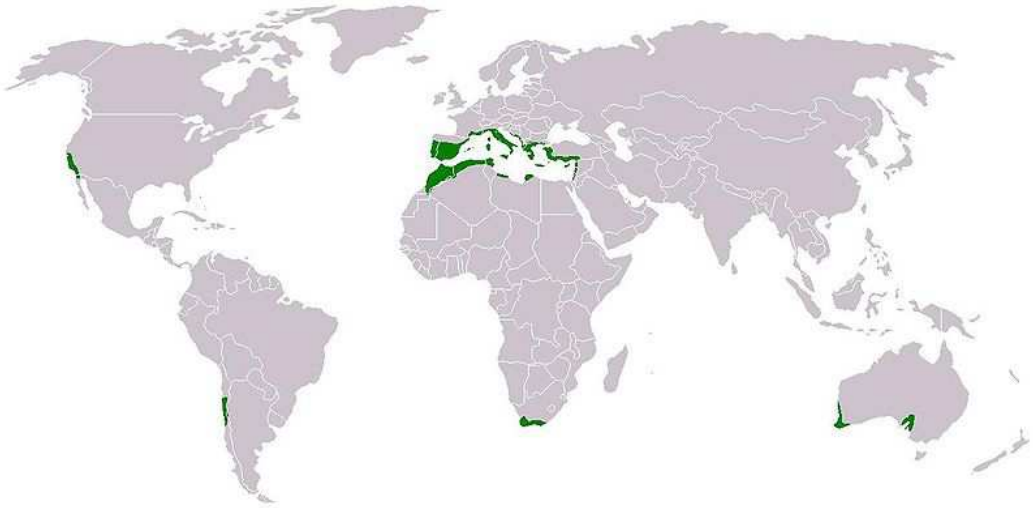	
	_____	
	_____	
2	Come sono le principali formazioni vegetali della macchia mediterranea?	
3	Da cosa deriva il termine "macchia"?	
4	Quali sono le condizioni climatiche?	
5	Indica alcuni adattamenti vegetali per sopravvivere in quest'ambiente	
6	La fase riproduttiva di molte piante avviene:	

7	Perché molte piante secernono oli essenziali?	
8	Come sono gli animali che vivono nella macchia?	

Alcune piante della macchia mediterranea

9	Il leccio	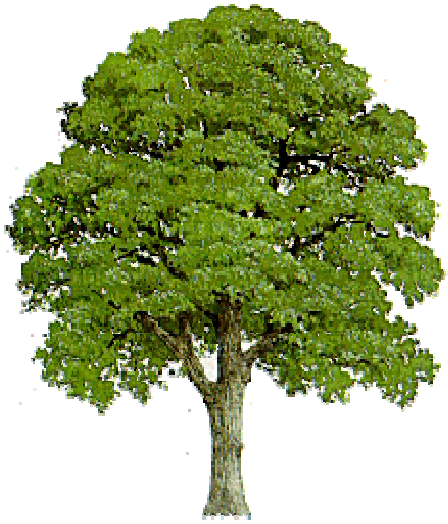
10	Il carrubo	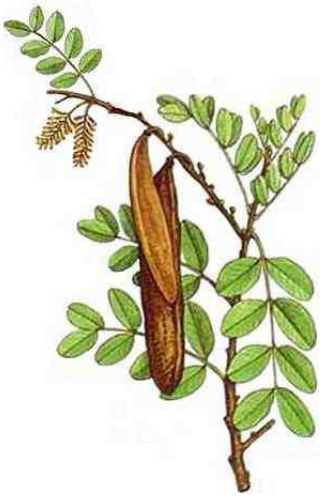

11	Il corbezzolo	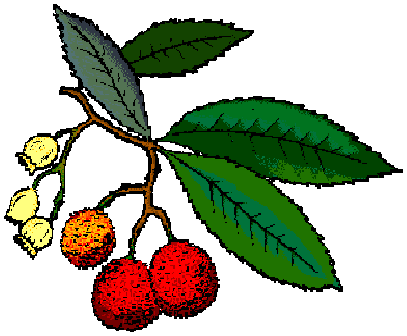
12	Il mirto	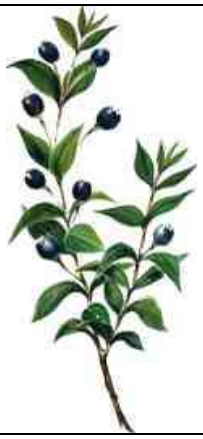
13	L'alloro	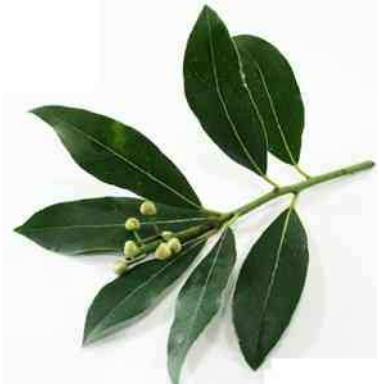
14	Il rosmarino	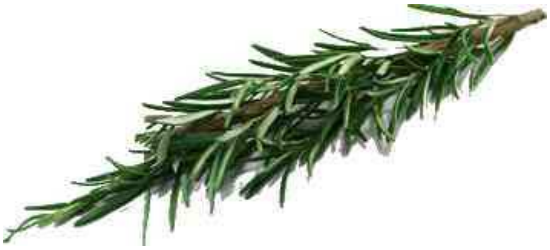

Alcuni animali della macchia mediterranea

15	La lucertola	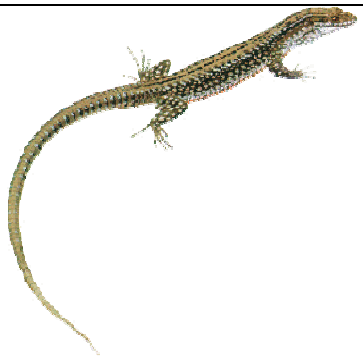
16	La ghiandaia	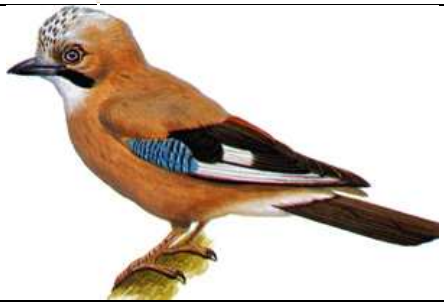
17	Il riccio	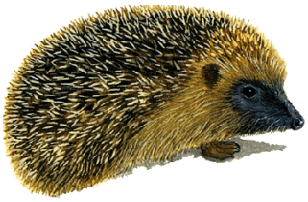
18	La volpe	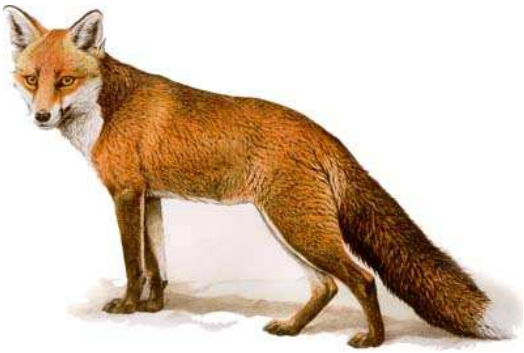
19	Il tasso	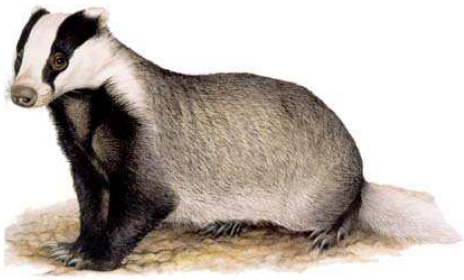